Московский государственный технический университет
имени Н.Э. Баумана

С.А. Васюков, О.И.Мисеюк

ИССЛЕДОВАНИЕ СХЕМ НА ОПЕРАЦИОННОМ УСИЛИТЕЛЕ

Учебно-методическое пособие

Москва
ИЗДАТЕЛЬСТВО
МГТУ им. Н.Э. Баумана
2023

УДК 621.319

ББК 31.2

Издание доступно в электронном виде на портале ebooks.bmstu.ru по адресу: http:// ebooks.bmstu.press/catalog/……

Факультет «Фундаментальные науки»

Кафедра «Электротехника и промышленная электроника»

Рекомендовано Научно-методическим советом МГТУ им. Н.Э.Баумана в качестве учебно-методического пособия

Рецензент

Васюков С.А.

Исследование схем на операционном усилителе: учебно – методическое пособие по выполнению лабораторной работы по курсу «Электротехника и электроника» С.А. Васюков, О.И. Мисеюк – М.: Изд. – во МГТУ им. Н.Э. Баумана, 2023 – ,[ ] с.: ил.

В методических указаниях изложены основные теоретические сведения по операционному усилителю. Приведены основные схемы включения усилителей с обратной связью и расчетные соотношения, поясняющие принцип работы усилителей. Представлены задание, порядок выполнения и методические указания к проведению работы, а также контрольные вопросы.

Для студентов 2 – 4 курсов МГТУ им. Н.Э.Баумана, обучающихся по программам бакалавриата и специалитета и изучающих дисциплину «Электротехника и электроника» на кафедре «Электротехника и промышленная электроника».

© Издательство МГТУ им. Н.Э. Баумана, 2023

ОГЛАВЛЕНИЕ

ПРЕДИСЛОВИЕ....4
1. ОСНОВНЫЕ ТЕОРЕТИЧЕСКИЕ СВЕДЕНИЯ 5
1.1. Обратные связи в усилителях....5
1.2. Усилители постоянного тока. Дифференциальный усилительный каскад 8
1.3. Операционный усилитель....10
1.3.1. Инвертирующий усилитель 11
1.3.2. Неинвертирующий усилитель 12
1.3.3. Инвертирующий сумматор 12
1.3.4. Неинвертирующий сумматор 13
1.3.5. Дифференциальный усилитель....14
1.3.6. Интегратор и дифференциатор....14
2. ЗАДАНИЯ И ПОРЯДОК ВЫПОЛНЕНИЯ РАБОТЫ 15
2.1. Описание экспериментальной установки 15
2.2. Исследование инвертирующего, неинвертирующего 15
и дифференциального усилителя....15
2.2.1. Исследование инвертирующего усилителя 15
2.2.2. Исследование неинвертирующего усилителя....18
2.2.3. Исследование дифференциального усилителя 20
2.3. Исследование сумматора, интегратора и дифференциатора на основе ОУ 23
2.3.1. Исследование инвертирующего сумматора на операционном усилителе....23
2.3.2. Исследование интегратора на операционном усилителе 25
2.3.3. Исследование дифференциатора на операционном усилителе....27
ТРЕБОВАНИЯ К ОТЧЕТУ 28
КОНТРОЛЬНЫЕ ВОПРОСЫ 28
ЛИТЕРАТУРА....29

ПРЕДИСЛОВИЕ

Современное высшее техническое образование, ориентированное на формирование профессиональных компетенций, уделяет большое внимание подготовке специалистов, владеющих как теоретическими знаниями, так и современными методами исследования. Особо выделяется способность проводить исследования физических процессов и свойств объектов с выбором технических средств, методов измерений, обработки и представления результатов. А эта способность во многом формируется в результате выполнения лабораторных практикумов.

При выполнении лабораторных работ по электротехнике преследуются две основные цели. Первая цель – закрепление на практике основных положений курса. Вторая цель – научить студента навыкам работы с электроизмерительными приборами. Операционные усилители – составная часть источников электропитания, усилителей, генераторов, фильтров и многих других электронных устройств, которые широко применяются как в промышленности, так и в повседневной жизни. Расчет схем на операционных усилителях включает определение коэффициента усиления, частотной характеристики усилителя, анализ погрешностей реального усилителя и является составной частью подготовки современного инженера. Именно поэтому лабораторная работа по изучению схем на операционном усилителе является одной из базовых работ курса электротехники.

Цель лабораторной работы – изучение схем включения, основных свойств и режимов работы операционных усилителей. Экспериментальное определение коэффициентов усиления при различных параметрах и видах обратных связей.

1. ОСНОВНЫЕ ТЕОРЕТИЧЕСКИЕ СВЕДЕНИЯ

Электроника является универсальным и эффективным средством для решения самых различных проблем в области сбора и обработки информации, автоматического управления и преобразования энергии. Знания в области электроники становятся необходимыми все более широкому кругу специалистов.

Электрические сигналы, содержащие информацию о контролируемых величинах, вырабатываются соответствующими датчиками. Большинство пассивных датчиков обладают очень слабыми выходными сигналами. Их величина часто не превышает нескольких микровольт или пикоампер. С другой стороны входные сигналы стандартных устройств обработки данных и исполнительных устройств, таких как АЦП, частотные модуляторы, двигатели и т.п. должны быть гораздо выше: порядка вольт или миллиампер. Поэтому для подключения датчиков к таким устройствам требуются промежуточные усилители. Существуют несколько стандартных схем усилителей, реализованных на дискретных компонентах: транзисторах, резисторах, конденсаторах и катушках индуктивности. Но в настоящее время чаще всего используются усилители, построенные на основе операционных усилителей и пассивных дискретных компонентах.

1.1. Обратные связи в усилителях

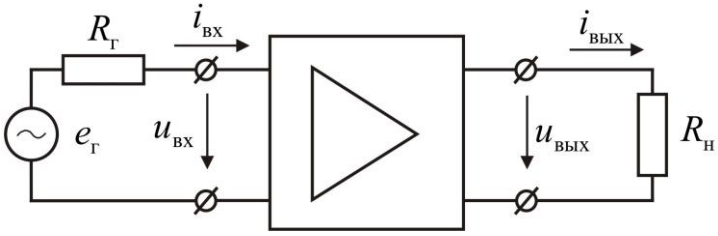

Рис. 1.1. Входные и выходные цепи усилителя

Усилителем называют устройство для увеличения напряжения, тока или мощности электрического сигнала. Усилитель, рис. 1.1, имеет входную цепь, к которой подключается усиливаемый сигнал, и выходную цепь, с которой выходной сигнал подается в нагрузку. Основными параметрами усилителя являются коэффициенты усиления по напряжению K_{U}, току K_{I} и мощности K_{P}.

$$K_{\mathrm{U}} = \frac{U_{\text{вых}}}{U_{\text{вх}}}; K_{\mathrm{I}} = \frac{I_{\text{вых}}}{I_{\text{вх}}}; K_{\mathrm{P}} = \frac{P_{\text{вых}}}{P_{\text{вх}}} = \frac{U_{\text{вых}} \cdot I_{\text{вых}}}{U_{\text{вх}} \cdot I_{\text{вх}}} \qquad (1)$$

Здесь U, I – действующие значения напряжения и тока.

Для усилителя возможны различные значения коэффициентов усиления, но принципиально важно то, что коэффициент усиления по мощности K_{P} больше единицы. К усилителям с линейным режимом работы предъявляются требования получения выходного сигнала, близкого по форме к входному сигналу.

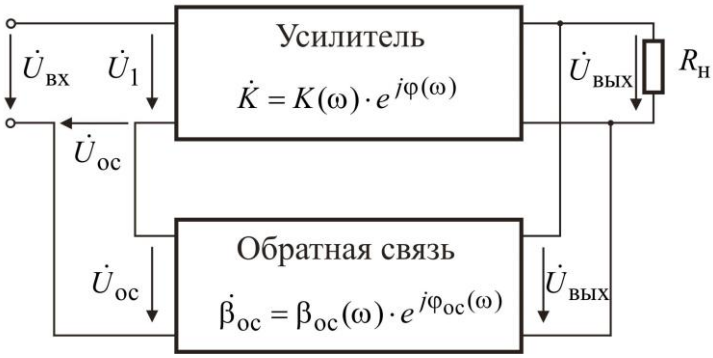

Рис. 1.2. Структурная схема усилителя с обратной связью

Введение обратной связи ОС призвано улучшить показатели усилителя или придать ему некоторые специфические свойства. Проанализируем общие закономерности, обусловливаемые введением обратных связей в усилитель. Обратная связь осуществляется подачей на вход усилителя сигнала с его выхода. Иллюстрацией усилителя с обратной связью служит структурная схема, приведенная на рис. 1.2. В общем случае усилитель без обратной связи характеризуется комплексным коэффициентом передачи $\dot{K} = K(\omega) \cdot e^{j\varphi(\omega)}$, где $K(\omega)$ - амплитудно-частотная, а $\varphi(\omega)$ - фазо-частотная характеристики усилителя. Комплексный коэффициент передачи звена обратной связи $\dot{\beta}_{\text{ос}} = \beta_{\text{ос}}(\omega) \cdot e^{j\varphi_{\text{ос}}(\omega)}$.

Если при наличии обратной связи входное напряжение $\dot{U}_{\text{вх}}$ складывается с напряжением обратной связи $\dot{U}_{\text{ос}}$ в результате чего на усилитель подается увеличенное напряжение $\dot{U}_1$, то ОС называется положительной. Если из $\dot{U}_{\text{вх}}$ вычитается $\dot{U}_{\text{ос}}$ и результирующий сигнал на выходе усилителя уменьшается, то обратная связь называется отрицательной.

В усилителях применяются различные виды обратных связей. Вид обратной связи зависит от параметра выходного сигнала (напряжения или тока), используемого для создания обратной связи, и способа подачи обратной связи на вход усилителя. В связи с этим различают обратную связь по напряжению $\dot{U}_{\text{ос}} = \dot{\beta}_{\text{ос}} \cdot \dot{U}_{\text{вых}}$ и по току

$\dot{U}_{\text{ос}} = \dot{\beta}_{\text{ос}} \cdot \dot{I}_{\text{вых}}$. Возможна и комбинированная обратная связь, т.е. одновременно как по напряжению, так и по току.

При подаче напряжения обратной связи с выхода четырехполюсника $\dot{\beta}_{\text{ос}}$ последовательно с напряжением источника входного сигнала обратную связь называют последовательной. Когда же напряжение обратной связи подается на вход усилителя параллельно напряжению источника входного сигнала, обратная связь является параллельной.

Отрицательная обратная связь позволяет улучшить некоторые показатели усилителя, в связи с чем она нашла преимущественное применение. Оценку влияния обратной связи на показатели усилителя рассмотрим на примере схемы с последовательной обратной связью по напряжению (см. рис. 1.2).

Определим коэффициент усиления усилителя $\dot{K}_{\text{ос}} = \dot{U}_{\text{вых}} / \dot{U}_{\text{вх}}$. В соответствии с рис. 1.2

$$\dot{U}_1 = \dot{U}_{\text{вх}} - \dot{U}_{\text{ос}};\ \dot{U}_{\text{ос}} = \dot{\beta}_{\text{ос}} \cdot \dot{U}_{\text{вых}} \Rightarrow \dot{U}_{\text{вх}} = \dot{U}_1 + \dot{\beta}_{\text{ос}} \cdot \dot{U}_{\text{вых}},$$

$$\dot{U}_{\text{вых}} = \dot{K} \cdot \dot{U}_1 \Rightarrow \dot{K}_{\text{ооc}} = \frac{\dot{U}_{\text{вых}}}{\dot{U}_{\text{вх}}} = \frac{\dot{K}}{1 + \dot{K} \cdot \dot{\beta}_{\text{ос}}}. \qquad (2)$$

Для положительной обратной связи

$$\dot{K}_{\text{пос}} = \frac{\dot{K}}{1 - \dot{K} \cdot \dot{\beta}_{\text{ос}}}. \qquad (3)$$

Введение ООС уменьшает коэффициент усиления в $1 + \dot{K} \cdot \dot{\beta}_{\text{ос}}$ раз.

Оценим стабильность коэффициента усиления усилителя с ООС. С этой целью продифференцируем выражение (2)

$$\frac{d\dot{K}_{\text{ооc}}}{d\dot{K}} = \frac{(1 + \dot{K} \cdot \dot{\beta}_{\text{ос}}) - \dot{K} \cdot \dot{\beta}_{\text{ос}}}{(1 + \dot{K} \cdot \dot{\beta}_{\text{ос}})^2} = \frac{1}{(1 + \dot{K} \cdot \dot{\beta}_{\text{ос}})^2}. \qquad (4)$$

Умножив левую и правую части (4) на $\dot{K}$ и учтя соотношение (2), получим выражение для относительных изменений коэффициентов усиления

$$\frac{d\dot{K}_{\text{ооc}}}{\dot{K}_{\text{ооc}}} = \frac{(1 + \dot{K} \cdot \dot{\beta}_{\text{ос}}) - \dot{K} \cdot \dot{\beta}_{\text{ос}}}{(1 + \dot{K} \cdot \dot{\beta}_{\text{ос}})^2} = \frac{d\dot{K} / \dot{K}}{(1 + \dot{K} \cdot \dot{\beta}_{\text{ос}})}. \qquad (5)$$

Из выражения (5) следует, что относительное изменение коэффициента усиления усилителя с ООС в $1 + \dot{K} \cdot \dot{\beta}_{\text{ос}}$ раз меньше относительного изменения коэффициента усиления усилителя без обратной связи. При этом стабильность коэффициента усиления повышается с увеличением глубины обратной связи, т.е. величины $1 + \dot{K} \cdot \dot{\beta}_{\text{ос}}$. Если, например, предположить, что относительное изменение

коэффициента усиления усилителя без ООС $d\dot{K}/\dot{K} = 20\%$ и $1 + \dot{K} \cdot \dot{\beta}_{\text{ос}} = 100$, то относительное изменение коэффициента усиления усилителя с ООС $d\dot{K}_{\text{ооc}}/\dot{K}_{\text{ооc}}$ составит всего 0,2%.

При большом коэффициенте усиления $\dot{K}$ и глубокой ООС удается практически полностью исключить зависимость коэффициента усиления усилителя от изменения его параметров. Введение ООС повышает входное сопротивление усилителя $R_{\text{вх ооc}} = R_{\text{вх}} \cdot (1 + \dot{K} \cdot \dot{\beta}_{\text{ос}})$, снижает его выходное сопротивление $R_{\text{вых ооc}} = R_{\text{вых}}/(1 + \dot{K} \cdot \dot{\beta}_{\text{ос}})$ и расширяет полосу пропускания.

1.2. Усилители постоянного тока. Дифференциальный усилительный каскад

Усилители постоянного тока (УПТ) предназначены для усиления сигналов, медленно изменяющихся во времени. Связь источника сигнала с входом усилителя и межкаскадные связи не могут быть осуществлены в УПТ посредством конденсаторов и трансформаторов, поскольку это обеспечило бы амплитудно-частотную характеристику, у которой $K_{\text{U}} = 0$ при $f = 0$. Для передачи медленно меняющегося сигнала по тракту усиления необходимы непосредственная (по постоянному току) связь источника входного сигнала с входной цепью усилителя, и аналогичная связь между усилительными каскадами. Наличие непосредственной связи обусловливает особенности задания точки покоя транзисторов в УПТ в сравнении с рассмотренными ранее усилителями.

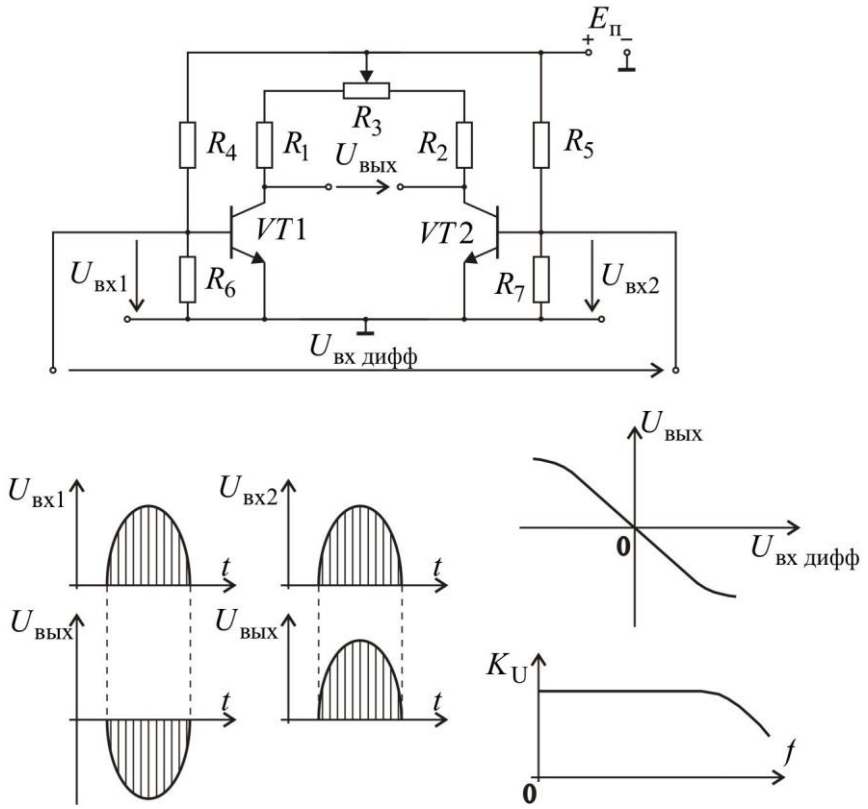

Рис. 1.3. Дифференциальный усилительный каскад

В УПТ отсутствуют элементы, предназначенные для отделения усилительных каскадов по постоянному току (ранее для этих целей использовались разделительные конденсаторы). В связи с этим выходное напряжение определяется здесь не только усиленным полезным сигналом, но и ложным сигналом, создаваемым за счет изменения во времени параметров режимов каскадов по постоянному току. Самопроизвольное изменение выходного напряжения УПТ при неизменном входном напряжении называется дрейфом усилителя. Радикальным средством уменьшения дрейфа УПТ является применение параллельно-балансных (дифференциальных) каскадов. Дифференциальный усилительный каскад (ДУ), рис. 1.3, выполняют по схеме сбалансированного моста, два плеча которого образованы резисторами R_1 и R_2, а два других – транзисторами *VT*1 и *VT*2.

Схема дифференциального каскада требует применения близких по параметрам транзисторов и сопротивлений. Благодаря этому при входных сигналах равных нулю, достигается баланс моста, напряжения на коллекторах обоих транзисторов равны и

выходное напряжение, снимаемое с диагонали, $U_{вых} = 0$. Высокая стабильность схемы в отношении изменения напряжения питания, температуры и прочих факторов объясняется тем, что при одинаковом дрейфе по обоим усилительным каналам каскада напряжения на коллекторах изменяются на одну и ту же величину, и дрейф на выходе каскада отсутствует.

Дифференциальный каскад допускает подачу входных сигналов от двух источников (на оба входа $U_{вх1}$ и $U_{вх2}$) или от одного источника входного сигнала $U_{вх\ дифф}$. При равенстве $U_{вх1}$ и $U_{вх2}$ выходной сигнал отсутствует. Увеличение $U_{вх1}$ (см. рис. 1.3) снижает потенциал коллектора *VT*1, усиленный выходной сигнал повторяет по форме входной, но инвертирован по отношению к нему. Этот вход усилителя называется инвертирующим. При увеличении $U_{вх2}$, выходной сигнал изменяется синфазно с входным. Этот вход усилителя называется прямым или неинвертирующим. Входной сигнал, поданный для усиления как дифференциальный, связан с сигналами первого и второго входов уравнением $U_{вх\ дифф} = U_{вх1} - U_{вх2}$.

В идеальном случае, когда плечи ДУ полностью идентичны, выходное напряжение ДУ пропорционально только разности напряжений, приложенных к двум его входам, и не зависит от их абсолютных значений

$$U_{\text{вых дифф}} = k_{\text{д}} \cdot (U_{\text{вх2}} - U_{\text{вх1}}) = -k_{\text{д}} \cdot U_{\text{вх дифф}}, \qquad (6)$$

где $k_{\text{д}}$ - коэффициент усиления дифференциального сигнала.

Реальный ДУ не обладает идеальной симметрией, в результате чего выходное напряжение зависит не только от разности, но и от суммы входных сигналов

$$U_{\text{вых дифф}} = k_{\text{д}} \cdot (U_{\text{вх2}} - U_{\text{вх1}}) + k_{\text{с}} \cdot \frac{U_{\text{вх1}} + U_{\text{вх2}}}{2} = -k_{\text{д}} \cdot U_{\text{вх дифф}} + k_{\text{с}} \cdot U_{\text{вх синф}} \qquad (7)$$

где $k_{\text{с}}$ - коэффициент передачи синфазного сигнала

$$U_{\text{вх синф}} = \frac{U_{\text{вх1}} + U_{\text{вх2}}}{2}. \qquad (8)$$

Качество ДУ оценивается коэффициентом ослабления синфазного сигнала $H_{\text{осс}} = k_{\text{д}} / k_{\text{с}}$. У реальных схем ДУ $H_{\text{осс}} = 10^3 \div 10^5$. Амплитудная и амплитудно-частотная характеристики ДУ приведены на рис. 1.3. Таким образом, ДУ является универсальным усилителем, способным усиливать как переменное, так и постоянное напряжение.

1.3. Операционный усилитель

Операционным усилителем (ОУ) называется дифференциальный усилитель постоянного тока с большим коэффициентом усиления, двумя высокоомными входами и одним низкоомным выходом, предназначенный для выполнения операций над аналоговыми величинами.

Основу ОУ составляет дифференциальный каскад, применяемый в качестве входного каскада усилителя. Выходным каскадом ОУ обычно служит эмиттерный повторитель, обеспечивающий нагрузочную способность всей схемы. Поскольку коэффициент усиления по напряжению эмиттерного повторителя близок к единице, необходимое общее усиление ОУ достигается с помощью дополнительных усилительных каскадов, включаемых между дифференциальным каскадом и эмиттерным повторителем.

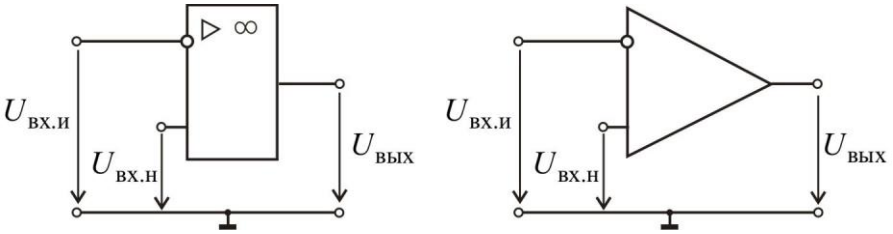

Рис. 1.4. Условное обозначение ОУ

Два часто употребляемых обозначения ОУ в электрических схемах показаны на рис. 1.4.

Один из входов усилителя называется инвертирующим $U_{\text{вх.и}}$, а второй $U_{\text{вх.н}}$ неинвертирующим. Выводы питания ОУ на схемах часто (и в нашем случае) не показываются.

Типовые параметры реальных ОУ: дифференциальный коэффициент усиления $k_{\text{д}} = 10^5 \div 10^6$; частота единичного усиления $f_{\text{т}}$ до $15 \cdot 10^6$ Гц, $R_{\text{вх дифф}}$ - сотни кОм, $R_{\text{вх. и}}, R_{\text{вх. н}}$ - единицы, десятки мОм, $R_{\text{вых}} = 10 \div 2000\,\text{Ом}$, напряжение питания $U_{\text{пит}} = \pm(3 \div 20)\,\text{В}$.

Широкое практическое применение ОУ в аналоговых схемах основывается главным образом на применении в них различного рода внешних отрицательных обратных связей, чему способствует большое значение коэффициента усиления $k_{\text{д}}$, а также высокое входное и малое выходное сопротивление ОУ. При анализе работы схем с ОУ, параметры усилителя часто принимаются идеальными: $k_{\text{д}} \to \infty, R_{\text{вх}} \to \infty, R_{\text{вых}} \to 0$. Рассмотрим некоторые примеры построения аналоговых схем на ОУ, при работе ОУ в линейном режиме.

1.3.1. Инвертирующий усилитель

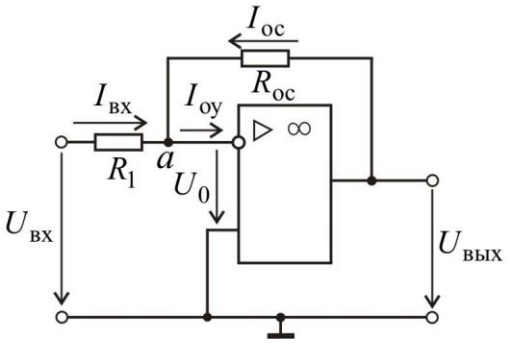

Рис. 1.5. Схема инвертирующего усилителя

Инвертирующий усилитель, рис. 1.5, изменяющий знак выходного сигнала относительно входного, создается введением по инвертирующему входу ОУ с помощью резистора $R_{\text{ос}}$ отрицательной обратной связи по напряжению.

Показатели схемы можно определить, воспользовавшись уравнением токов для узла *a*. Если принять $R_{\text{вх}} = \infty$, то $I_{\text{оу}} = 0$, следовательно $I_{\text{вх}} + I_{\text{ос}} = 0$, откуда

$$\frac{U_{\text{вх}} - U_0}{R_1} = -\frac{U_{\text{вых}} - U_0}{R_{\text{ос}}}. \qquad (9)$$

При $k_д \to \infty$ напряжение на входе ОУ $U_0 = U_{вых} / k_д \to 0$, в связи с чем уравнение (9) принимает вид

$$\frac{U_{вх}}{R_1} = -\frac{U_{вых}}{R_{ос}}. \qquad (10)$$

Следовательно, коэффициент усиления по напряжению инвертирующего усилителя определяется только параметрами пассивной части схемы

$$K_U = -\frac{R_{ос}}{R_1} \qquad (11)$$

1.3.2. Неинвертирующий усилитель

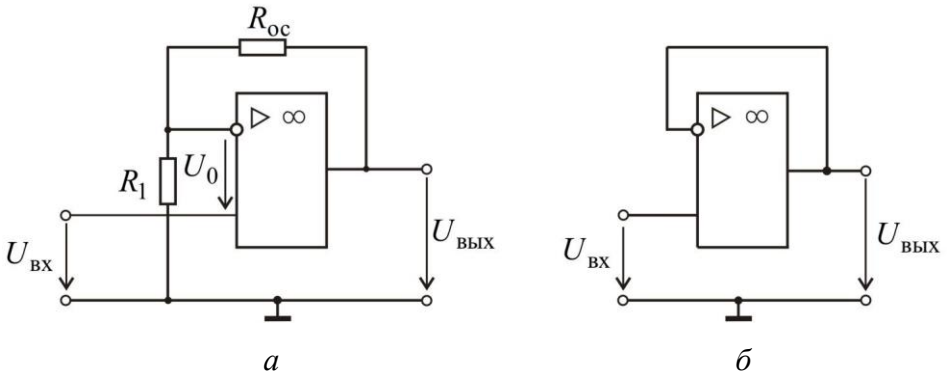

Рис. 1.6. Неинвертирующий усилитель (*а*), повторитель напряжения (*б*)

Неинвертирующий усилитель, рис. 1.6, *а*, содержит последовательную отрицательную обратную связь по напряжению, поданную по инвертирующему входу, входной сигнал подается на неинвертирующий вход ОУ.

В силу равенства нулю напряжения между входами ОУ $(U_0 = 0)$ входное напряжение схемы связано с выходным напряжением соотношением

$$U_{вх} = U_{вых} \frac{R_1}{R_1 + R_{ос}},$$

откуда коэффициент усиления неинвертирующего усилителя

$$K_U = 1 + \frac{R_{ос}}{R_1} \qquad (12)$$

При $R_{ос} = 0$ и $R_1 = \infty$ приходим к схеме повторителя, рис. 1.6 *б*, с $K_U = 1$.

1.3.3. Инвертирующий сумматор

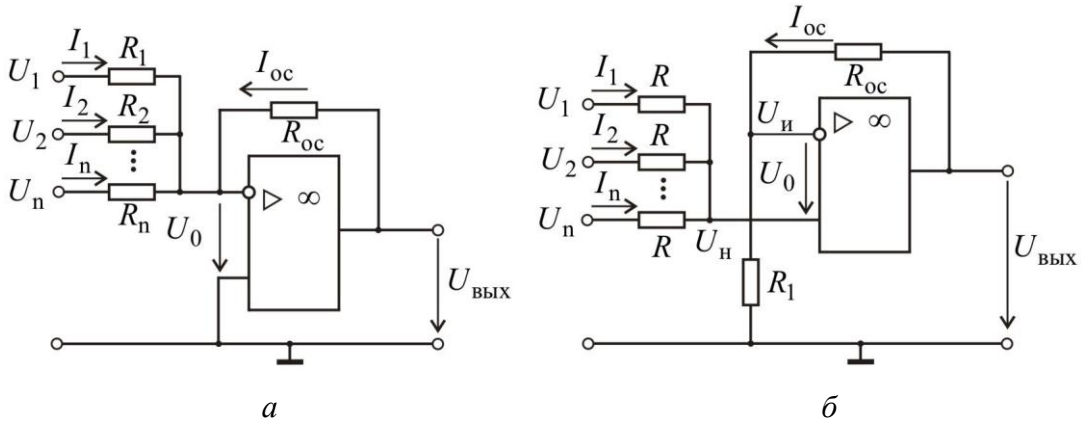

Рис. 1.7. Схема инвертирующего (*а*) и неинвертирующего (*б*) сумматора

Схема инвертирующего сумматора, рис. 1.7, *а*, выполняется по типу инвертирующего усилителя (см. рис. 1.5) с числом параллельных ветвей на входе,

равным количеству сигналов, предназначенных для сложения. Сопротивления резисторов принимают одинаковыми $R_{\text{ос}} = R_1 = R_2 = ... = R_{\text{n}} << R_{\text{вх}}$.

При $I_{\text{оу вх}} = 0$ имеем $I_{\text{ос}} = -(I_1 + I_2 + ... + I_{\text{n}})$ или

$$U_{\text{вых}} = -(U_1 + U_2 + ... + U_{\text{n}}) \qquad (13)$$

Соотношение (13) отражает равноправное весовое участие слагаемых в их сумме. Суммирование может производиться и с соответствующими весовыми коэффициентами для каждого из слагаемых:

$$U_{\text{вых}} = -(\frac{R_{\text{ос}}}{R_1}U_1 + \frac{R_{\text{ос}}}{R_2}U_2 + ... + \frac{R_{\text{ос}}}{R_{\text{n}}}U_{\text{n}}). \qquad (14)$$

Это достигается применением различных значений сопротивлений резисторов во входных ветвях.

1.3.4. Неинвертирующий сумматор

При $U_0 = 0$, рис. 1.7, *б*, напряжения на обоих входах ОУ равны и составляют $U_{\text{н}} = U_{\text{и}} = \frac{R_1}{R_1 + R_{\text{ос}}}U_{\text{вых}}$. При равенстве нулю тока по неинвертирующему входу имеем

$$\frac{U_1 - U_{\text{н}}}{R} + \frac{U_2 - U_{\text{н}}}{R} + ... + \frac{U_{\text{n}} - U_{\text{н}}}{R} = 0 \Rightarrow U_1 + U_2 + ... + U_{\text{n}} = n\frac{R_1}{R_1 + R_{\text{ос}}}U_{\text{вых}},$$

откуда

$$U_{\text{вых}} = \frac{R_1 + R_{\text{ос}}}{nR_1}(U_1 + U_2 + ... + U_{\text{n}}). \qquad (15)$$

Выбор параметров схемы производят, исходя из равенства единице первого сомножителя в правой части выражения (15): $(R_1 + R_{\text{ос}})/nR_1 = 1$.

1.3.5. Дифференциальный усилитель

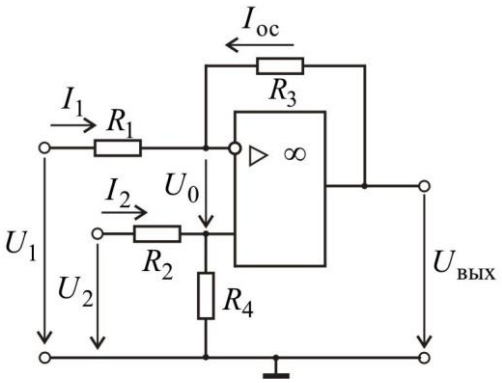

Рис. 1.8. Дифференциальный усилитель

Схема дифференциального усилителя приведена на рис. 1.8. Напряжение U_1 подается на инвертирующий вход ОУ, а U_2 - на неинвертирующий вход. Легко установить, что при соблюдении соотношения сопротивлений $\frac{R_3}{R_1} = \frac{R_4}{R_2}$, выходное напряжение

$$U_{\text{вых}} = \frac{R_3}{R_1}(U_2 - U_1). \qquad (16)$$

1.3.6. Интегратор и дифференциатор

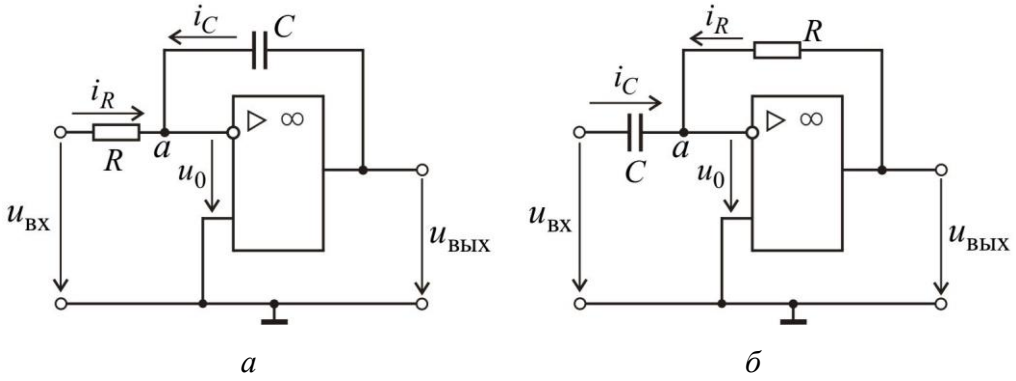

Рис. 1.9. Схема интегратора (*а*) и дифференциатора (*б*) на ОУ

Схема интегратора, рис. 1.9, а, создается заменой в схеме рис. 1.5 резистора $R_{\text{ос}}$ конденсатором. По аналогии со схемой рис. 1.5, $i_C = -i_R$. Тогда

$$-C\frac{du_{\text{вых}}}{dt} = \frac{u_{\text{вх}}}{R} \Rightarrow u_{\text{вых}} = -\frac{1}{RC}\int_0^t u_{\text{вх}}dt + U_{\text{вых}\,0}, \qquad (17)$$

где $U_{\text{вых}\,0}$ - выходное напряжение при $t = 0$.

В схеме дифференциатора также $i_C = -i_R$. Тогда

$$-C\frac{du_{\text{вх}}}{dt} = \frac{u_{\text{вых}}}{R} \Rightarrow u_{\text{вых}} = -RC\frac{du_{\text{вх}}}{dt}. \qquad (18)$$

На операционных усилителях возможно построение множества различных устройств, преобразующих величину и форму сигналов или генерирующих сигналы различной формы.

2. ЗАДАНИЯ И ПОРЯДОК ВЫПОЛНЕНИЯ РАБОТЫ

2.1. Описание экспериментальной установки

Перед началом выполнения лабораторной работы изучите описание лабораторного стенда (см.: Васюков С.А., Мисеюк О.И. «Стенд и приборы для исследования электрических цепей»: учеб.-метод. пособие по выполнению лабораторных работ по дисциплинам «Электротехника» и «Электротехника и электроника». М.: Изд-во МГТУ им. Н.Э. Баумана, 2018.). Также следует изучить руководство пользователя цифрового осциллографа UTD2025CL.

2.2. Исследование инвертирующего, неинвертирующего и дифференциального усилителя

2.2.1. Исследование инвертирующего усилителя

Для проведения измерений подсоедините к мультиметрам измерительные провода (красный ко входу $V\Omega$, черный – ко входу COM). Установите переключатели мультиметров в положение $V_{=}$ (предел измерения 20).

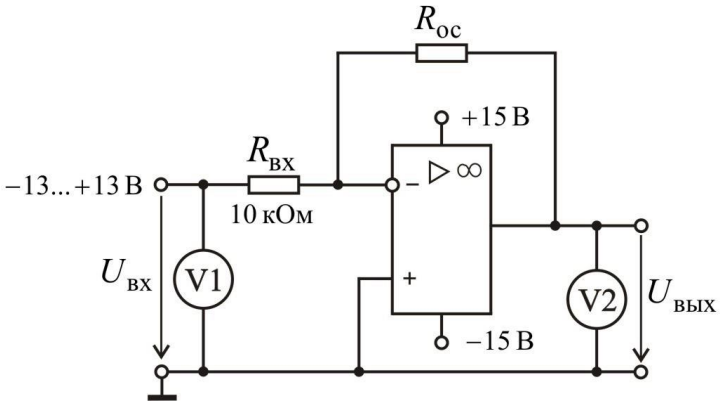

Рис. 2.1. Электрическая схема инвертирующего усилителя

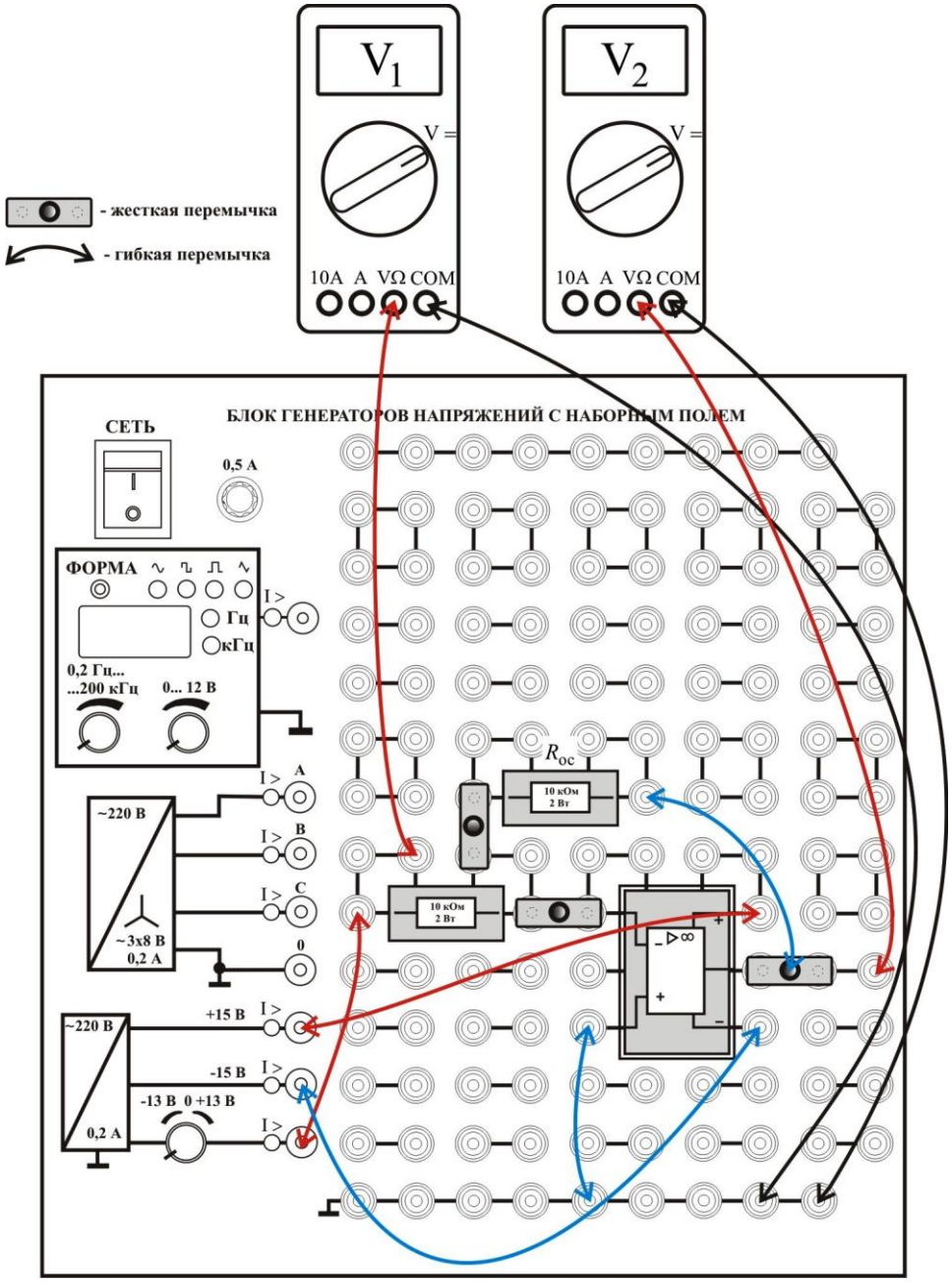

Рис. 2.2. Монтажная схема инвертирующего усилителя

Соберите схему инвертирующего усилителя, как показано на принципиальной (рис. 2.1) и монтажной (рис. 2.2) схеме.

Включите общее питание стенда, тумблер «Сеть» Блока генераторов напряжений с наборным полем, питание блока мультиметров и цифрового осциллографа.

Измерьте величину выходного напряжения $U_{вых}$ при различных сопротивлениях обратной связи $R_{ос}$ и входных напряжениях $U_{вх}$ согласно табл. 2.1. Занесите эти значения в строки «Эксп.» таблицы.

Примечание. Вращением ручки потенциометра регулируемого источника, устанавливайте рекомендуемые значения входного напряжения $U_{вх}$ с точностью ±0,2 В (напряжение контролируется вольтметром V_1, рис. 2.2) и заносите их в строку таблицы

«$U_{вх}$, В установленное». Выходное напряжение $U_{вых}$ (напряжение контролируется вольтметром V_2, рис. 2.2)заносите в табл. 2.1 с точностью до второго знака после запятой.

Таблица 2.1

$U_{вх}$, В рекомендуемое		**-10**	**-8**	**-6**	**-4**	**-2**	**0**	**2**	**4**	**6**	**8**	**10**
$U_{вх}$, В установленное												
$U_{вых}$, В при $R_{ос} = 10$ кОм	Эксп.											
	Расч.											
$U_{вх}$, В установленное												
$U_{вых}$, В при $R_{ос} = 22$ кОм	Эксп.											
	Расч.											
$U_{вх}$, В установленное												
$U_{вых}$, В при $R_{ос} = 47$ кОм	Эксп.											
	Расч.											

В нижние строки (серый цвет) запишите расчетные значения. Расчет провести по выражению

$$U_{вых} = -\frac{R_{ос}}{R_{вх}} \cdot U_{вх},$$

где в качестве $U_{вх}$ следует брать из табл. 2.1 установленные значения. Если расчетное $U_{вых}$ превышает ±14 В, то в соответствующую ячейку таблицы следует заносить ±13,6 В. Убедитесь в близости расчетных и экспериментальных значений. Объясните их небольшое расхождение.

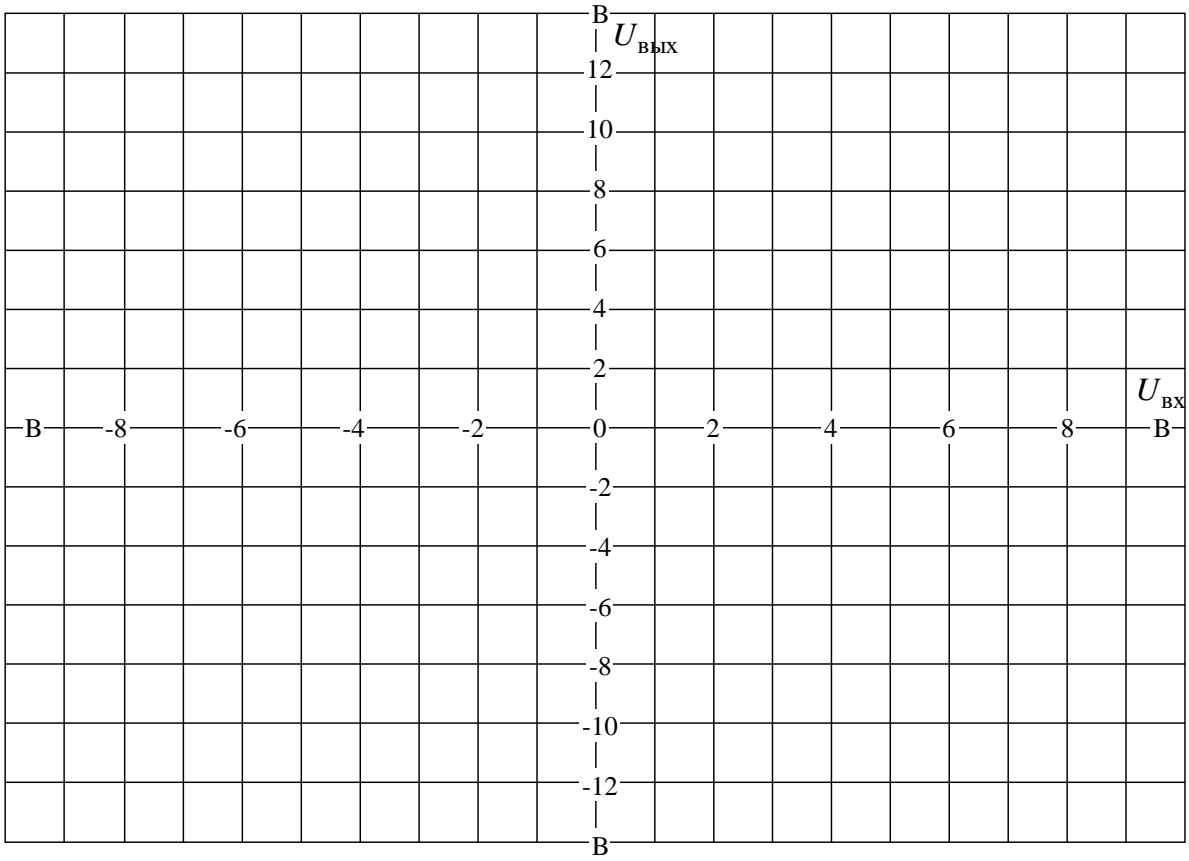

Рис. 2.3. Графики зависимостей $U_{вых} = f(U_{вх})$

На графике, рис. 2.3 постройте кривые зависимостей $U_{вых} = f(U_{вх})$ при различных сопротивлениях обратной связи. Надпишите построенные кривые следующим образом: **Инв_10; Инв_22; Инв_47.**

Выключите тумблер «Сеть» Блока генераторов напряжений с наборным полем.

2.2.2. Исследование неинвертирующего усилителя

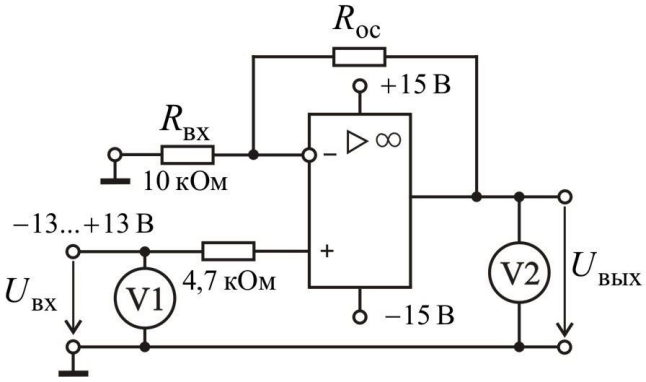

Рис. 2.4. Электрическая схема неинвертирующего усилителя

Соберите схему неинвертирующего усилителя, как показано на принципиальной (рис. 2.4) и монтажной (рис. 2.5) схеме.

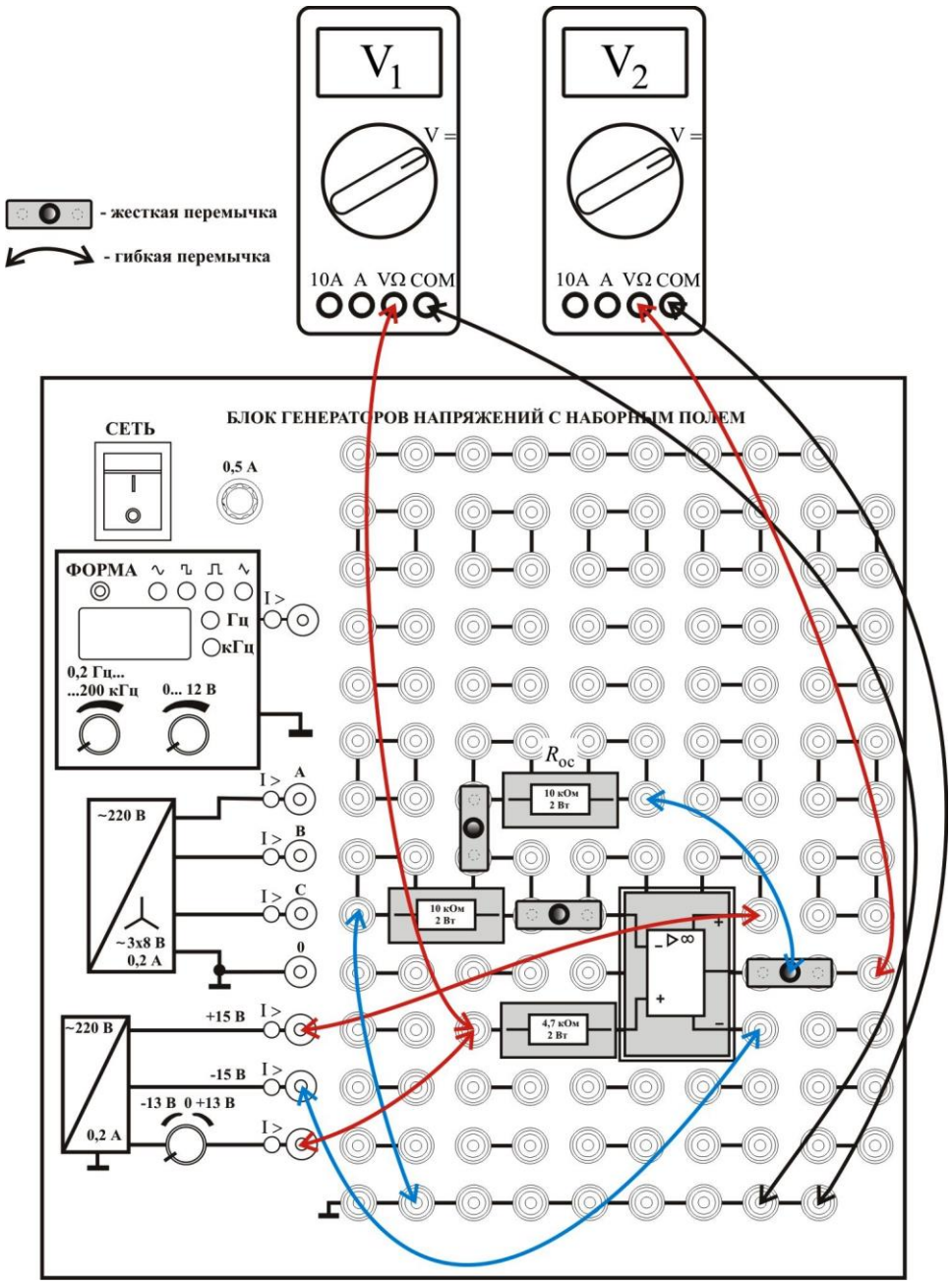

Рис. 2.5. Монтажная схема неинвертирующего усилителя

Включите тумблер «Сеть» Блока генераторов напряжений с наборным полем.

С помощью мультиметра V_2 (см. рис. 2.5) измерьте величину выходного напряжения $U_{вых}$ при различных сопротивлениях обратной связи $R_{ос}$ и входных напряжениях $U_{вх}$ согласно табл. 2.2. Занесите эти значения в строки «Эксп.» таблицы.

В нижние строки (серый цвет) запишите расчетные значения. Расчет провести по выражению

$$U_{вых} = \left(1 + \frac{R_{ос}}{R_{вх}}\right) \cdot U_{вх},$$

где в качестве $U_{вх}$ следует брать из табл. 2.2 установленные значения. Если расчетное $U_{вых}$ превышает ±14 В, то в соответствующую ячейку таблицы следует заносить ±13,6 В. Убедитесь в близости расчетных и экспериментальных значений. Объясните их небольшое расхождение.

Таблица 2.2

$U_{вх}$, В рекомендуемое		**-10**	**-8**	**-6**	**-4**	**-2**	**0**	**2**	**4**	**6**	**8**	**10**
$U_{вх}$, В установленное												
$U_{вых}$, В при $R_{ос} = 10$ кОм	Эксп.											
	Расч.											
$U_{вх}$, В установленное												
$U_{вых}$, В при $R_{ос} = 22$ кОм	Эксп.											
	Расч.											
$U_{вх}$, В установленное												
$U_{вых}$, В при $R_{ос} = 47$ кОм	Эксп.											
	Расч.											

На графике, рис. 2.3 постройте кривые зависимостей $U_{вых} = f(U_{вх})$ при различных сопротивлениях обратной связи. Надпишите построенные кривые следующим образом: **Неинв_10; Неинв_22; Неинв_47.**

Выключите тумблер «Сеть» Блока генераторов напряжений с наборным полем.

2.2.3. Исследование дифференциального усилителя

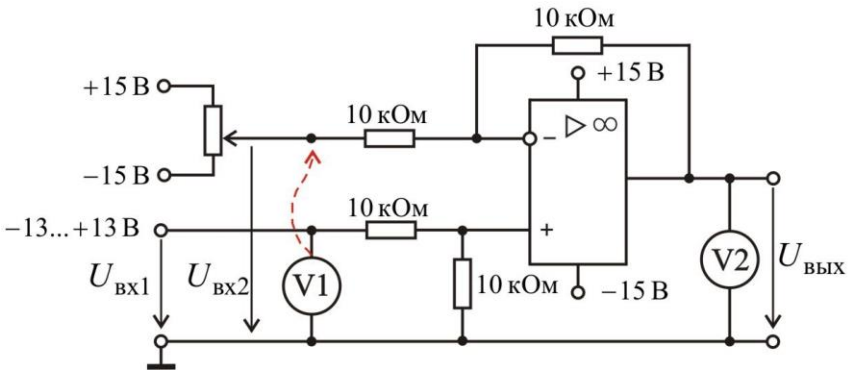

Рис. 2.6. Электрическая схема дифференциального усилителя

Соберите схему дифференциального усилителя, как показано на принципиальной (рис. 2.6) и монтажной (рис. 2.7) схеме.

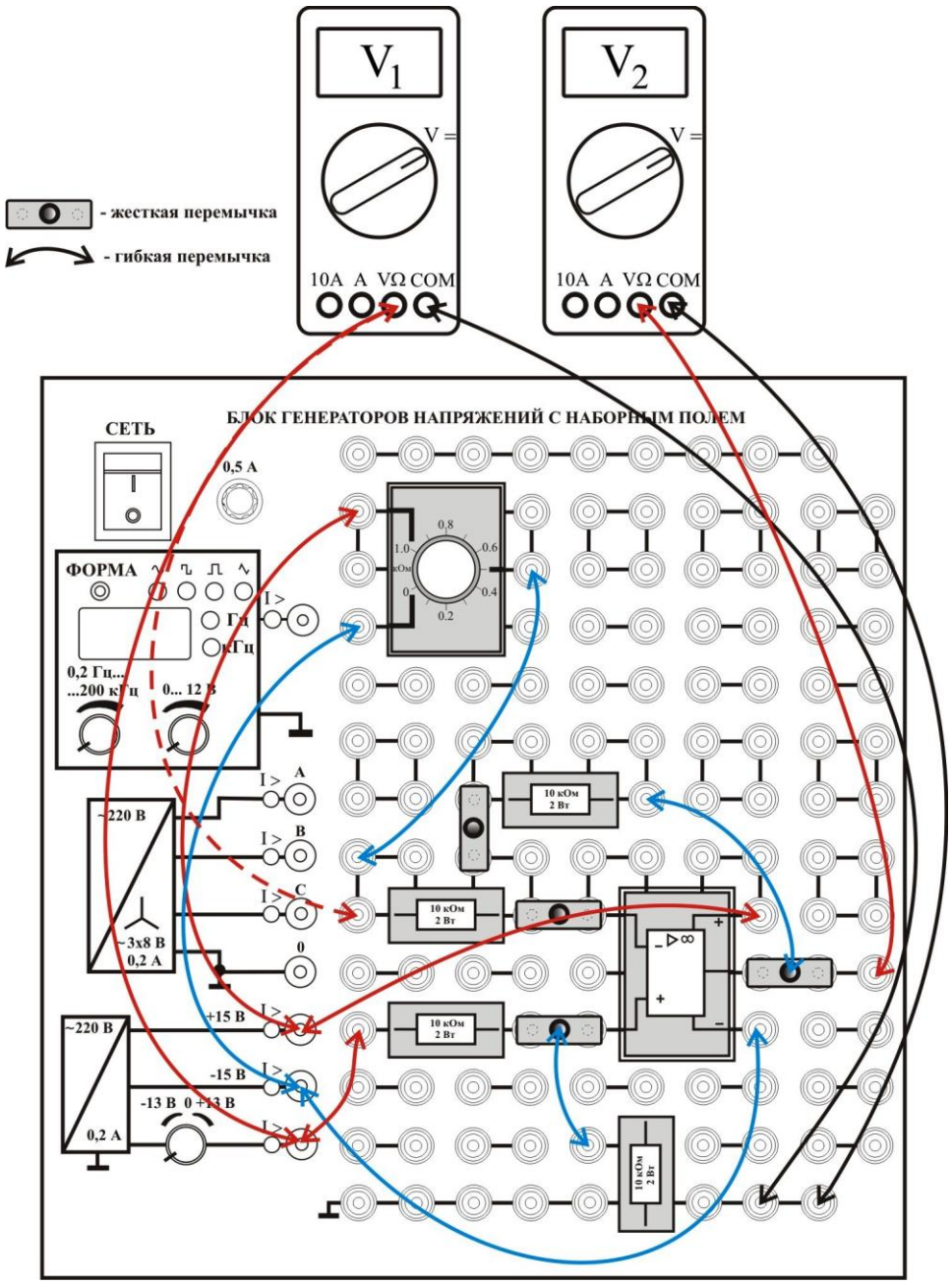

Рис. 2.7. Монтажная схема дифференциального усилителя

С помощью мультиметра V_2 (см. рис. 2.7) измерьте величину выходного напряжения $U_{вых}$ при различных входных напряжениях $U_{вх1}$ и $U_{вх2}$ согласно табл. 2.3. Занесите результаты измерений в таблицу.

Примечание. Напряжения $U_{вх1}$ и $U_{вх2}$ контролировать вольтметром V_1 (см. рис. 2.7), перенося измерительный провод на соответствующие точки схемы.

Таблица 2.3

$U_{вх1}$, В рекомендуемое	**-6**	**-4**	**-2**	**0**	**+2**	**+4**	**+6**
$U_{вх1}$, В установленное							
$U_{вых}$, В при $U_{вх2\_рек} = -4$ В $U_{вх2\_уст} =$							
$U_{вых}$, В при $U_{вх2\_рек} = 0$ В $U_{вх2\_уст} =$							
$U_{вых}$, В при $U_{вх2\_рек} = +4$ В $U_{вх2\_уст} =$							

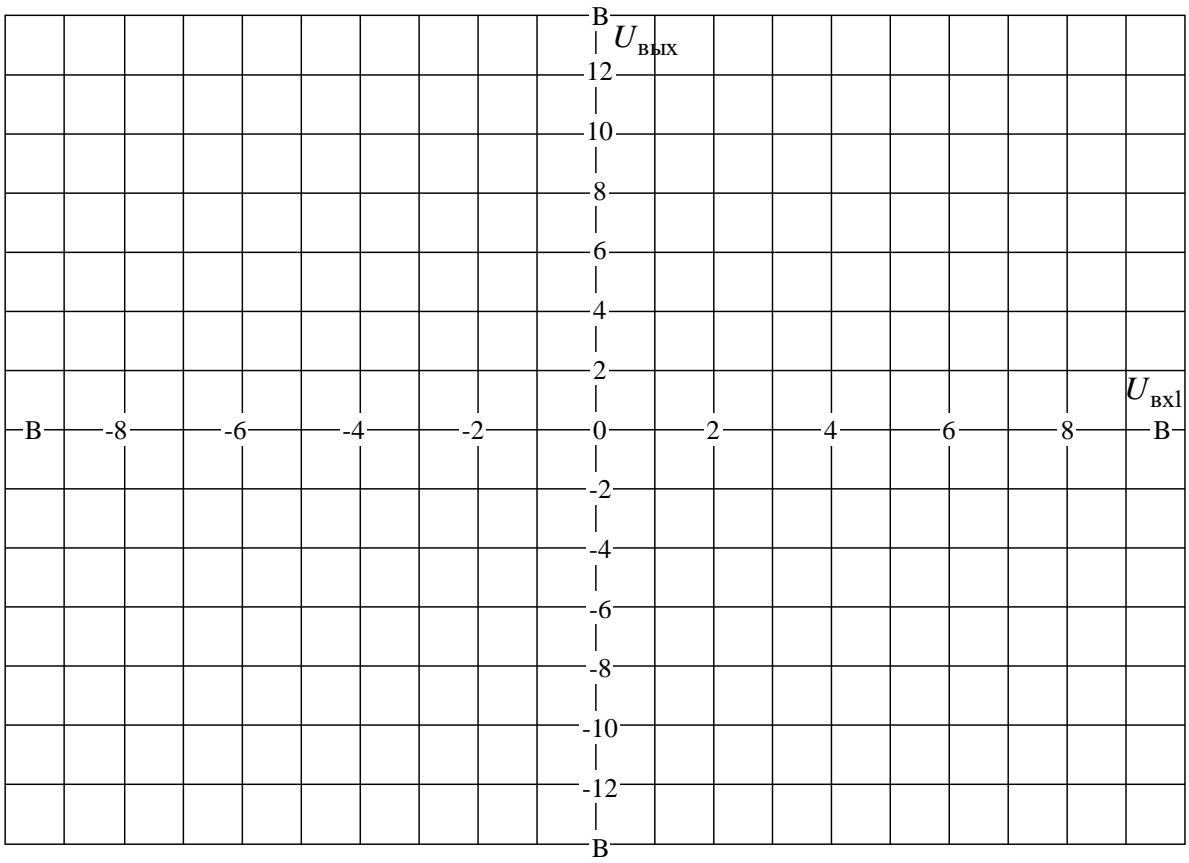

Рис. 2.8. Графики зависимостей $U_{вых} = f(U_{вх1})$

На графике, рис. 2.8 постройте кривые зависимостей $U_{вых} = f(U_{вх1})$ при различных значениях $U_{вх2}$. Надпишите построенные кривые следующим образом: **Дифф_-4; Дифф_0; Дифф_+4.**

Выключите тумблер «Сеть» Блока генераторов напряжений с наборным полем.

2.3. Исследование сумматора, интегратора и дифференциатора на основе ОУ

2.3.1. Исследование инвертирующего сумматора на операционном усилителе

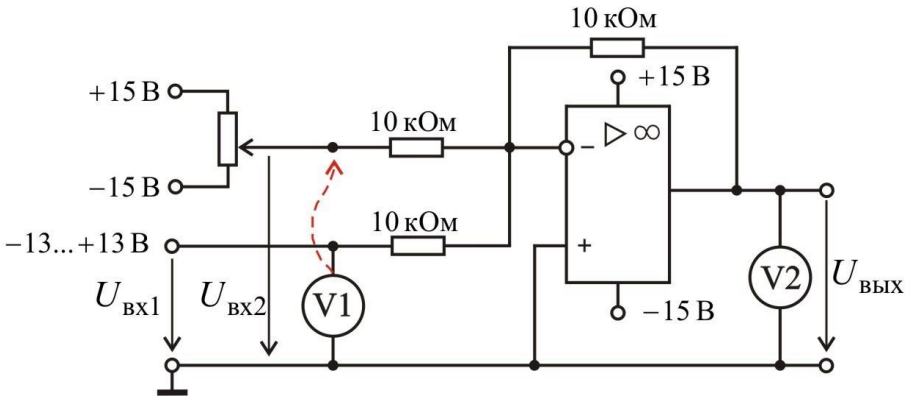

Рис. 2.9. Электрическая схема сумматора

Соберите схему сумматора, как показано на принципиальной (рис. 2.9) и монтажной (рис. 2.10) схеме.

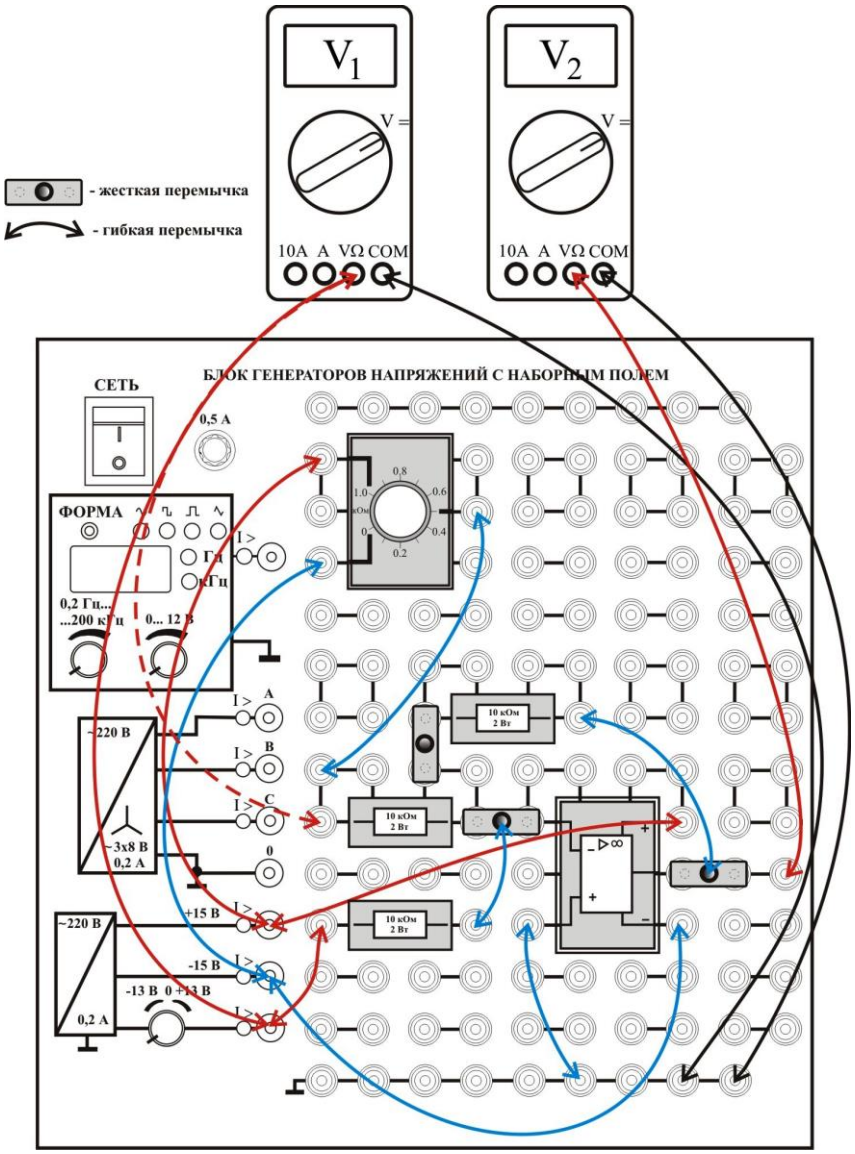

Рис. 2.10. Монтажная схема сумматора

Включите тумблер «Сеть» Блока генераторов напряжений с наборным полем.

С помощью мультиметра V_2 (см. рис. 2.10) измерьте величину выходного напряжения $U_{вых}$ при различных входных напряжениях $U_{вх1}$ и $U_{вх2}$ согласно табл. 2.4. Занесите эти значения в строки «Эксп.» таблицы.

В нижние строки (серый цвет) запишите расчетные значения. Расчет провести по выражению

$$U_{вых} = -\frac{R_{ос}}{10} \cdot (U_{вх1} + U_{вх2}),$$

где $U_{вх1}$ и $U_{вх2}$ брать из табл. 2.4 (установленные значения). Если расчетное $U_{вых}$ превышает ±14 В, то в соответствующую ячейку таблицы следует заносить ±13,6 В. Убедитесь в близости расчетных и экспериментальных значений. Объясните их небольшое расхождение.

Таблица 2.4

$U_{вх1}$, В рекомендуемое		**-10**	**-8**	**-6**	**-4**	**-2**	**0**	**2**	**4**	**6**	**8**	**10**
$U_{вх1}$, В установленное												
$U_{вых}$, В при $R_{ос} = 10$ кОм $U_{вх2\_рек} = +2$ В $U_{вх2\_уст} =$	Эксп.											
	Расч.											
$U_{вх1}$, В установленное												
$U_{вых}$, В при $R_{ос} = 10$ кОм $U_{вх2\_рек} = -2$ В $U_{вх2\_уст} =$	Эксп.											
	Расч.											
$U_{вх1}$, В установленное												
$U_{вых}$, В при $R_{ос} = 22$ кОм $U_{вх2\_рек} = +2$ В $U_{вх2\_уст} =$	Эксп.											
	Расч.											
$U_{вх1}$, В установленное												
$U_{вых}$, В при $R_{ос} = 22$ кОм $U_{вх2\_рек} = -2$ В $U_{вх2\_уст}$	Эксп.											
	Расч.											

Выключите тумблер «Сеть» Блока генераторов напряжений с наборным полем.

2.3.2. Исследование интегратора на операционном усилителе

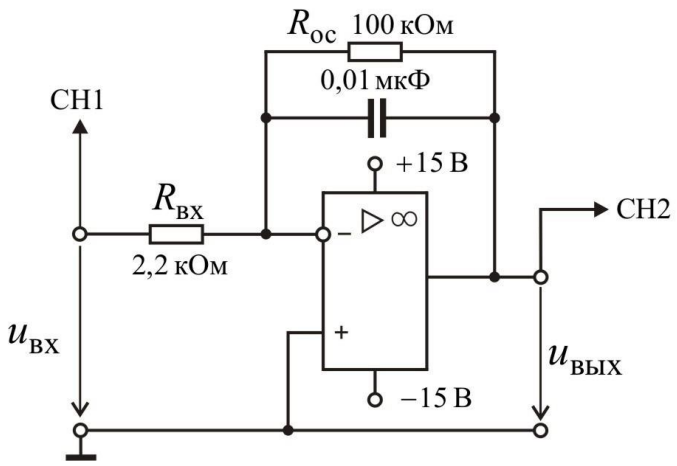

Рис. 2.11. Электрическая схема интегратора

Соберите схему интегратора, как показано на принципиальной (рис. 2.11) и монтажной (рис. 2.12) схеме.

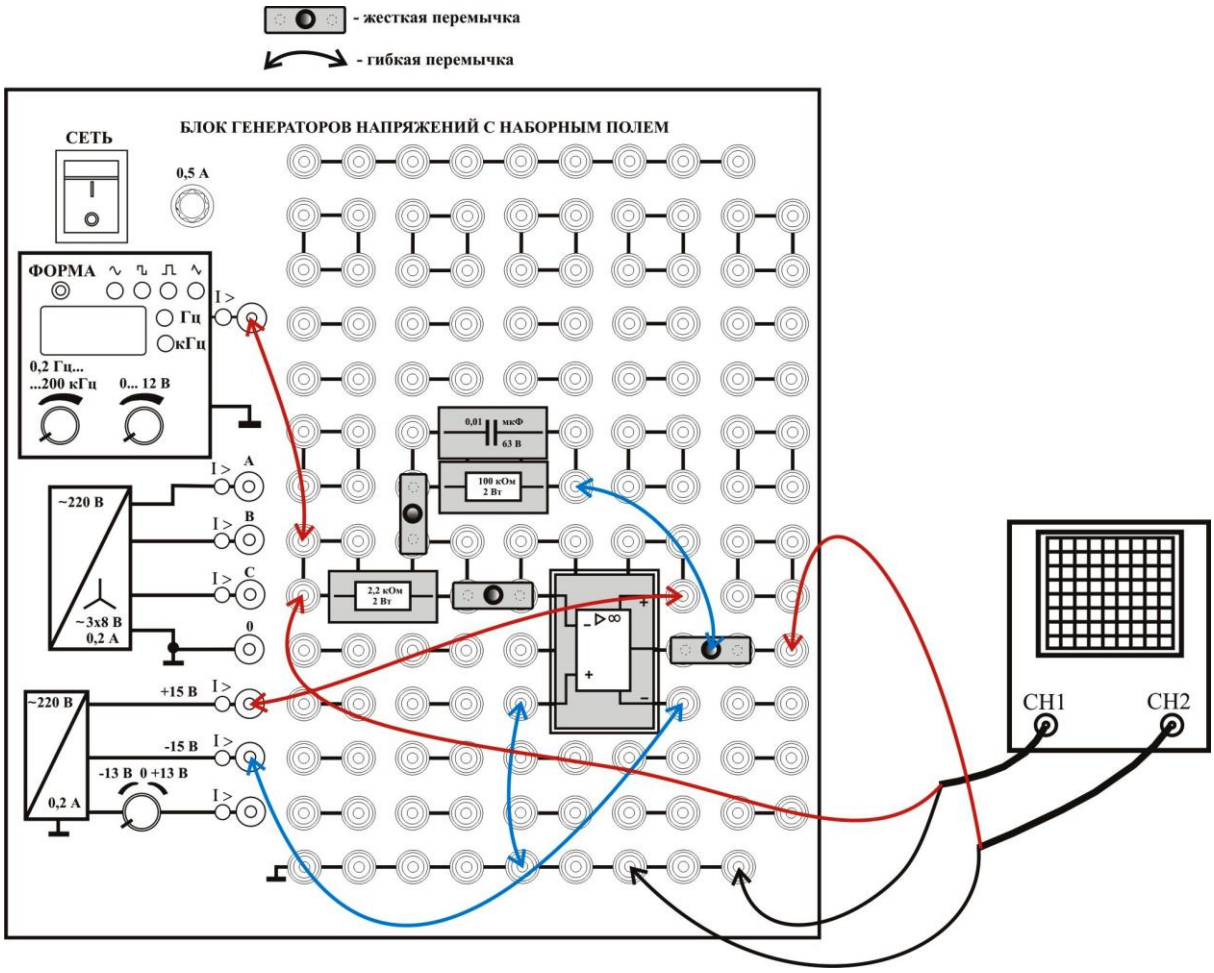

Рис. 2.12. Монтажная схема интегратора

Включите тумблер «Сеть» Блока генераторов напряжений с наборным полем. Кнопкой «ФОРМА» установите прямоугольный ⎍ , ручкой «ЧАСТОТА» установите частоту 1 кГц.

Нажимая клавиши CH1 и CH2 осциллографа, добейтесь, чтобы обе клавиши подсвечивались. Таким образом, вы сможете наблюдать на экране осциллографа как

входное прямоугольное напряжение, так и проинтегрированное напряжение на выходе. Установите развертку 200 мкс/дел. Масштаб по вертикали канала CH1 установите 1 В/дел, а по каналу CH2 10 В/дел. Нажмите кратковременно клавишу «SET TO ZERO», переместив тем самым осциллограммы в центр экрана. Вращая ручку «АМПЛИТУДА» добейтесь, чтобы полный (от полки до полки) размах входного прямоугольного сигнала составлял 2 клетки (2 В). Кратковременно нажмите клавишу «RUN/STOP», она должна подсветиться красным цветом. Этим действием вы остановите развертку и зафиксируете сигналы на экране.

По форме выходного сигнала убедитесь, что происходит интегрирование.

Покажите результат преподавателю.

Еще раз кратковременно нажмите клавишу «RUN/STOP», она должна подсветиться зеленым цветом.

Переведите переключатель в положение ∿ . Вращая ручку «АМПЛИТУДА» добейтесь, чтобы полный (от полки до полки) размах входного треугольного сигнала составлял 4 клетки (4 В). Кратковременно нажмите клавишу «RUN/STOP», она должна подсветиться красным цветом, по форме выходного сигнала убедитесь, что происходит интегрирование.

Покажите результат преподавателю.

Выключите тумблер «Сеть» Блока генераторов напряжений с наборным полем.

2.3.3. Исследование дифференциатора на операционном усилителе

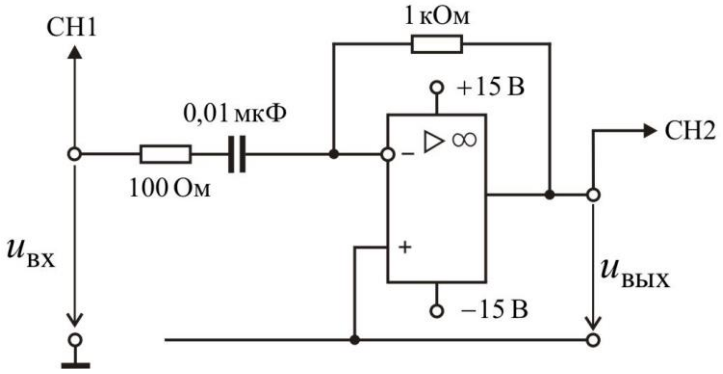

Рис. 2.13. Электрическая схема дифференциатора

Соберите схему дифференциатора, как показано на принципиальной (рис. 2.13) и монтажной (рис. 2.14) схеме.

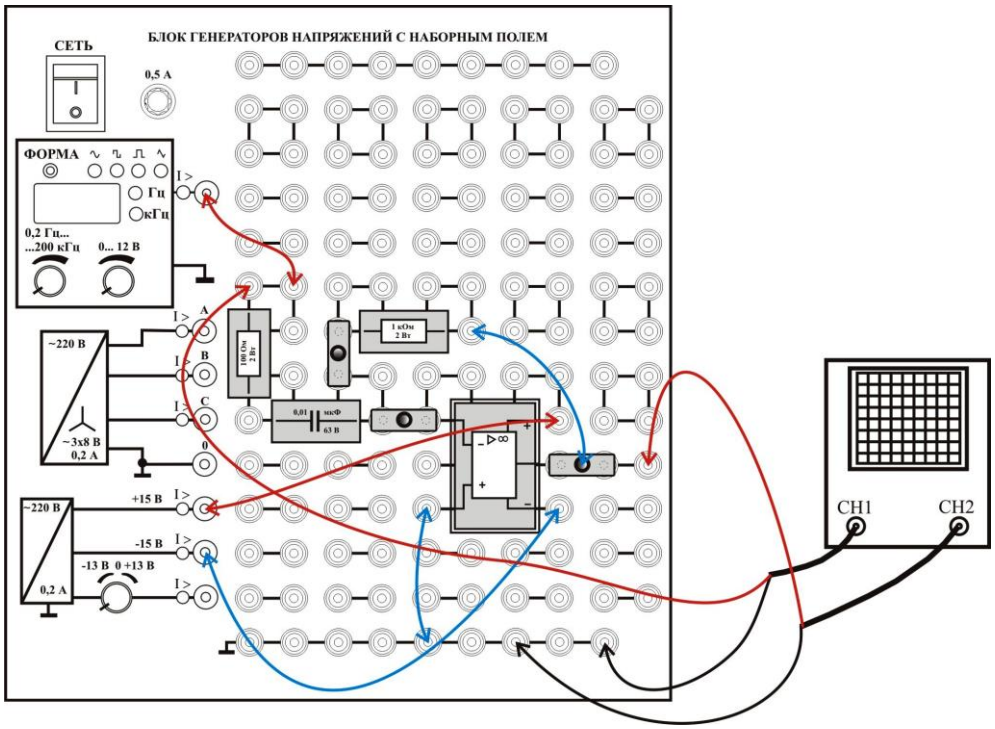

Рис. 2.14. Монтажная схема дифференциатора

Включите тумблер «Сеть» Блока генераторов напряжений с наборным полем. Кнопкой «ФОРМА» установите треугольный сигнал ∿ , ручкой «ЧАСТОТА» установите частоту 1 кГц.

Установите развертку 200 мкс/дел. Масштаб по вертикали канала CH1 установите 1 В/дел, а по каналу CH2 0,2 В/дел. Нажмите кратковременно клавишу «SET TO ZERO». Вращая ручку «АМПЛИТУДА» добейтесь, чтобы полный (от пика до пика) размах входного треугольного сигнала составлял 2 клетки (2 В). Кратковременно нажмите клавишу «RUN/STOP», она должна подсветиться красным цветом.

По форме выходного сигнала убедитесь, что происходит дифференцирование.

Покажите результат преподавателю.

ТРЕБОВАНИЯ К ОТЧЕТУ

Форма отчета или предоставляется студентам в электронном виде лектором потока, или распечатывается с сайта кафедры http://fn.bmstu.ru/learning-work-fs-7/laboratory-works-fs-7 (дата обращения 09.01.2023).

КОНТРОЛЬНЫЕ ВОПРОСЫ

1. Что называется электронным усилителем? Объясните принцип действия усилителя.

2. Перечислите основные характеристики и параметры усилителей.

3. С какой целью в усилитель вводится обратная связь?

4. Почему в усилителях постоянного тока нельзя применять конденсаторы, как элементы межкаскадной связи?

5. Что такое синфазное и дифференциальное напряжение?

6. Чем операционный усилитель отличается от усилителей на биполярных и полевых транзисторах?

7. Поясните основные параметры операционных усилителей.

8. Каковы основные схемы включения операционных усилителей?

ЛИТЕРАТУРА

1. *Беглецов Н.Н.* Основы аналоговой электроники. Руководство по выполнению базовых экспериментов. Челябинск: «ООО ИПЦ «Учебная техника», 2018. – 175 с.

2 *Забродин Ю.С.* Промышленная электроника. Издательство: Высшая школа, 1982. – 496 с.